HÄNSEL

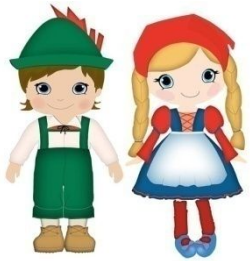

GRETEL

Hänsel und Gretel.

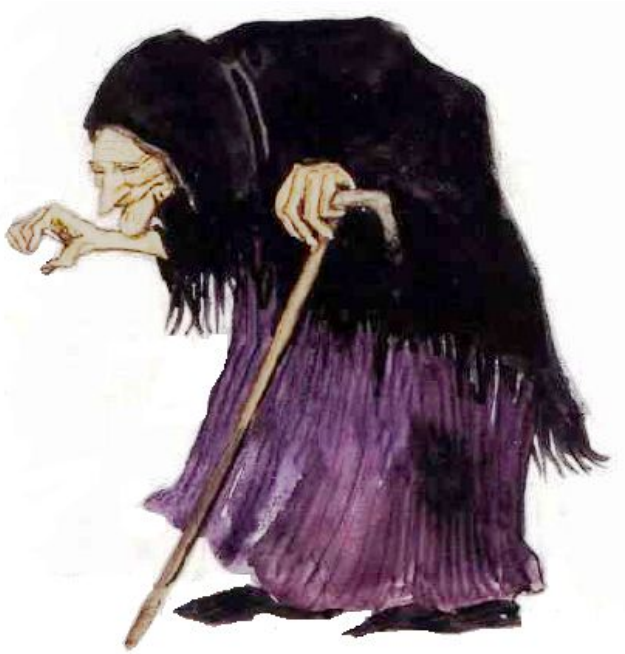

Das ist die Hexe.

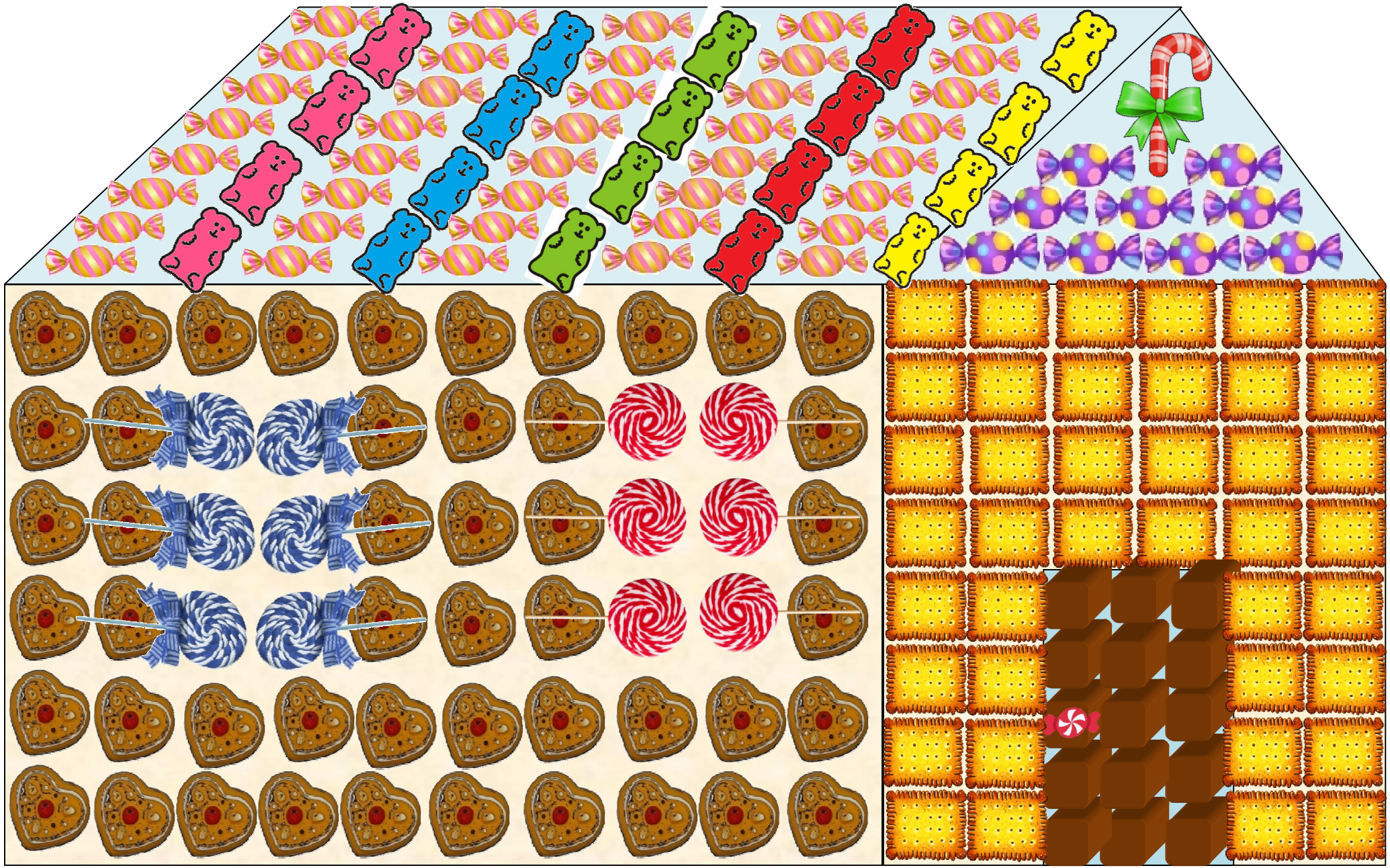

Das ist das Haus der Hexe.

Das Haus hat noch zwei Mauer, die du nicht siehst.
Die Mauer nach hinten hat keine Tür, sie ist mit Keksen bedeckt.
Die Mauer der anderen Seite hat auch zwei Fenster. Diese Mauer ist gleich wie die Mauer, die du siehst.
Das Dach hat auch zwei Seiten, die du nicht siehst: die sind gleich wie die Seiten, die du siehst.
Fülle die Tabelle aus.

	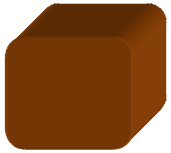	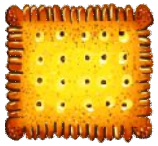	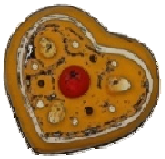	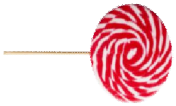	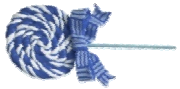	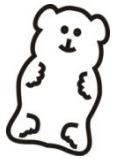	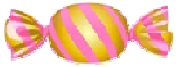	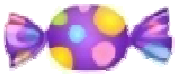	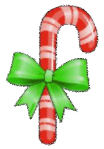
Was du siehst 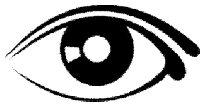									1
Was du nicht siehst 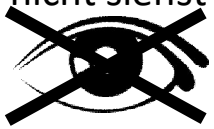									1
insgesamt									2

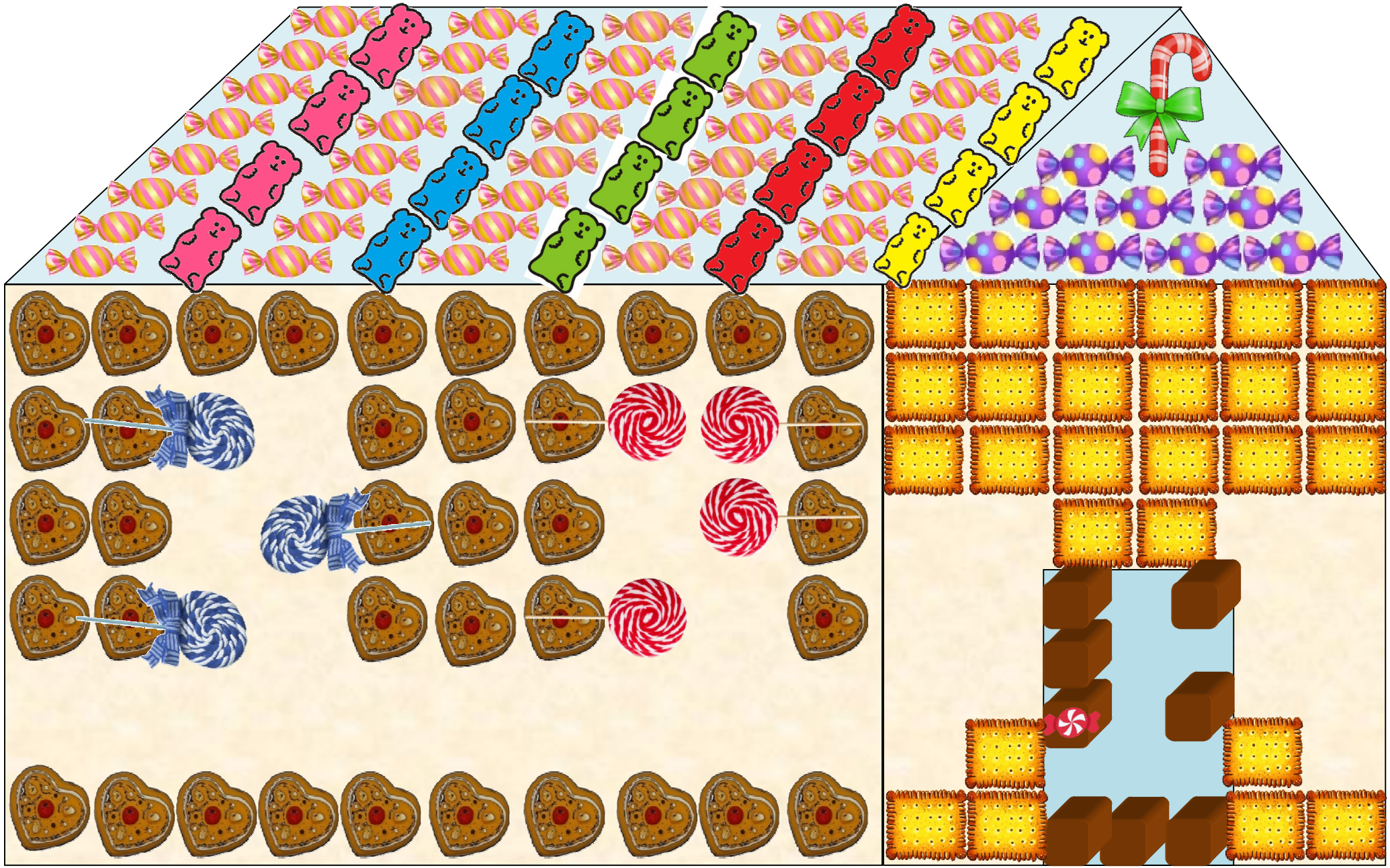

Gretel 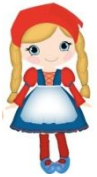 isst Schokolade 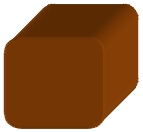 . Wie viele Stücke Schokolade fehlen?

Hänsel 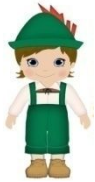 isst Kekse: 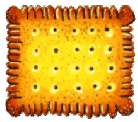 . Wie viele Kekse fehlen?

Gretel 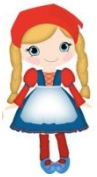 isst Lebkuchen: 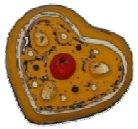 . Wie viele Lebkuchen fehlen?

Gretel 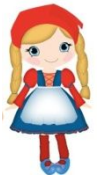 isst rote Lutscher 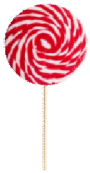 . Wie viele rote Lutscher fehlen?

Hänsel 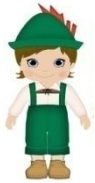 isst blaue Lutscher 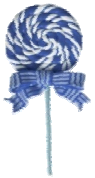 . Wie viele blaue Lutscher fehlen?

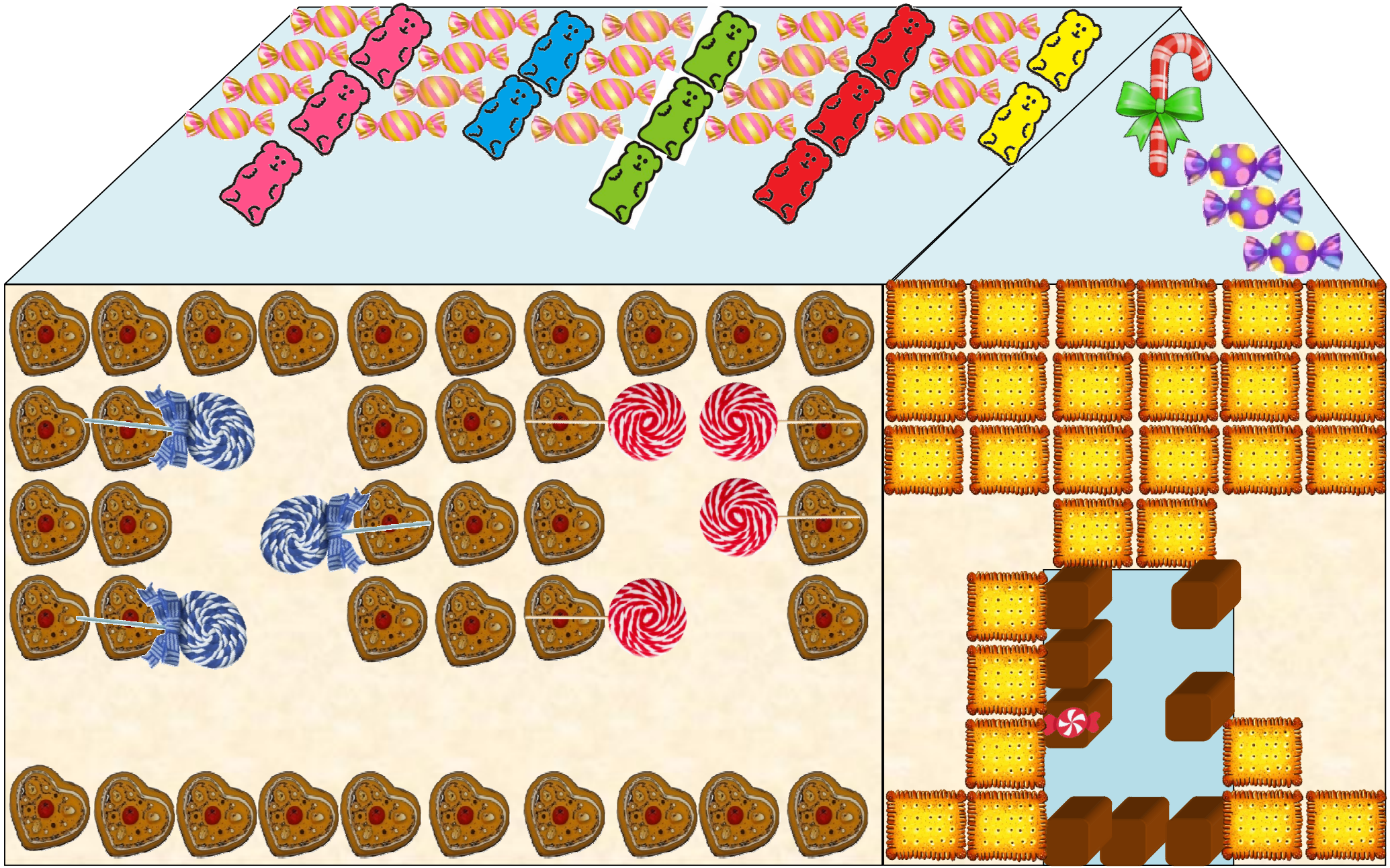

Hänsel 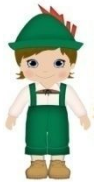 und Gretel 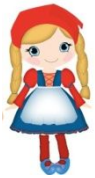 essen Gummibärchen.

Wie viele Gummibärchen fehlen?

Hänsel isst weniger Gummibärchen als Gretel. Hänsel isst mehr als 2 Gummibärchen.

Wie viele Gummibärchen hat Hänsel gegessen? Wie viele Gummibärchen hat Gretel gegessen?

Hänsel 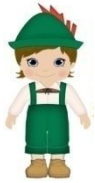 und Gretel 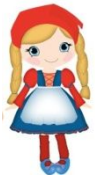 essen auch Bonbons.

Wie viele Bonbons fehlen?

Hänsel isst mehr Bonbons als Gretel. Hänsel isst weniger als 17 Bonbons.

Wie viele Bonbons hat Hänsel gegessen? Wie viele Bonbons hat Gretel gegessen?