Défi math n°3 : Lancers d'anneaux
Réponse des Grands Méchants Loups

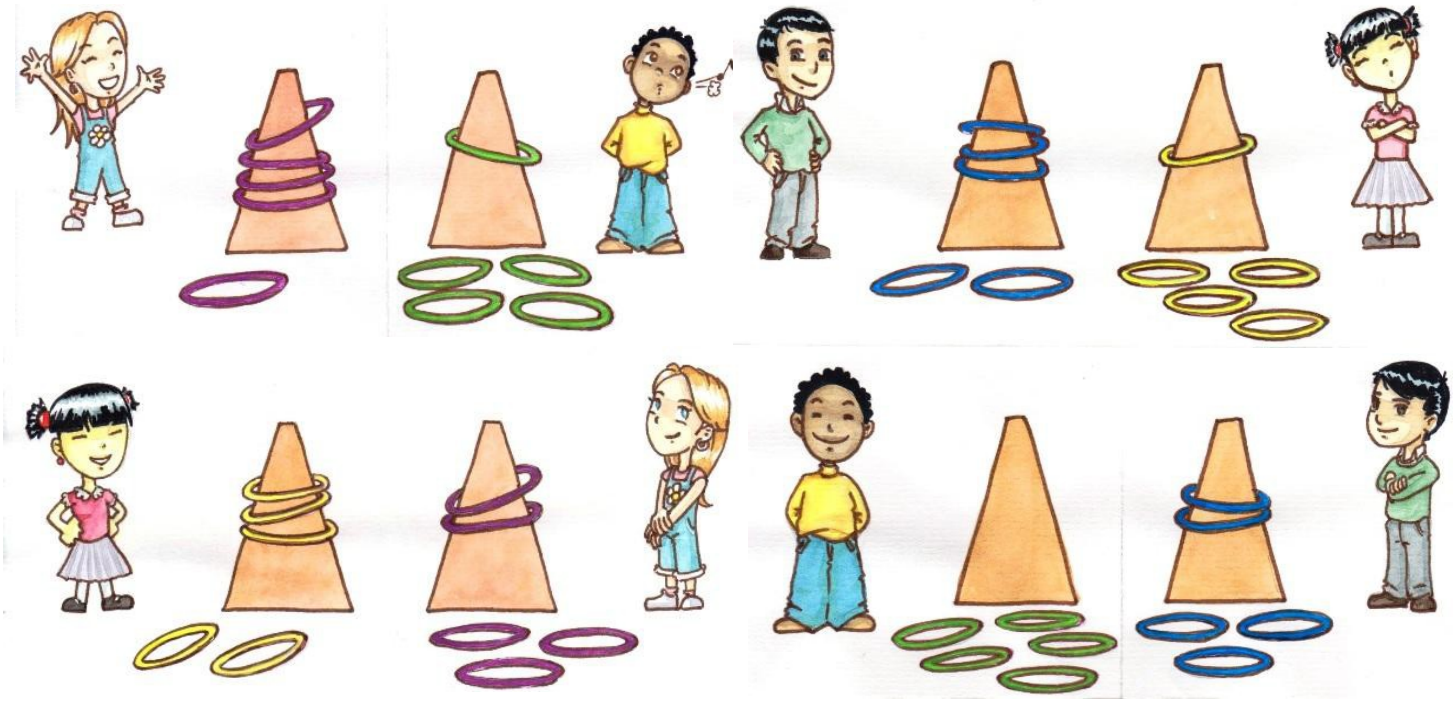

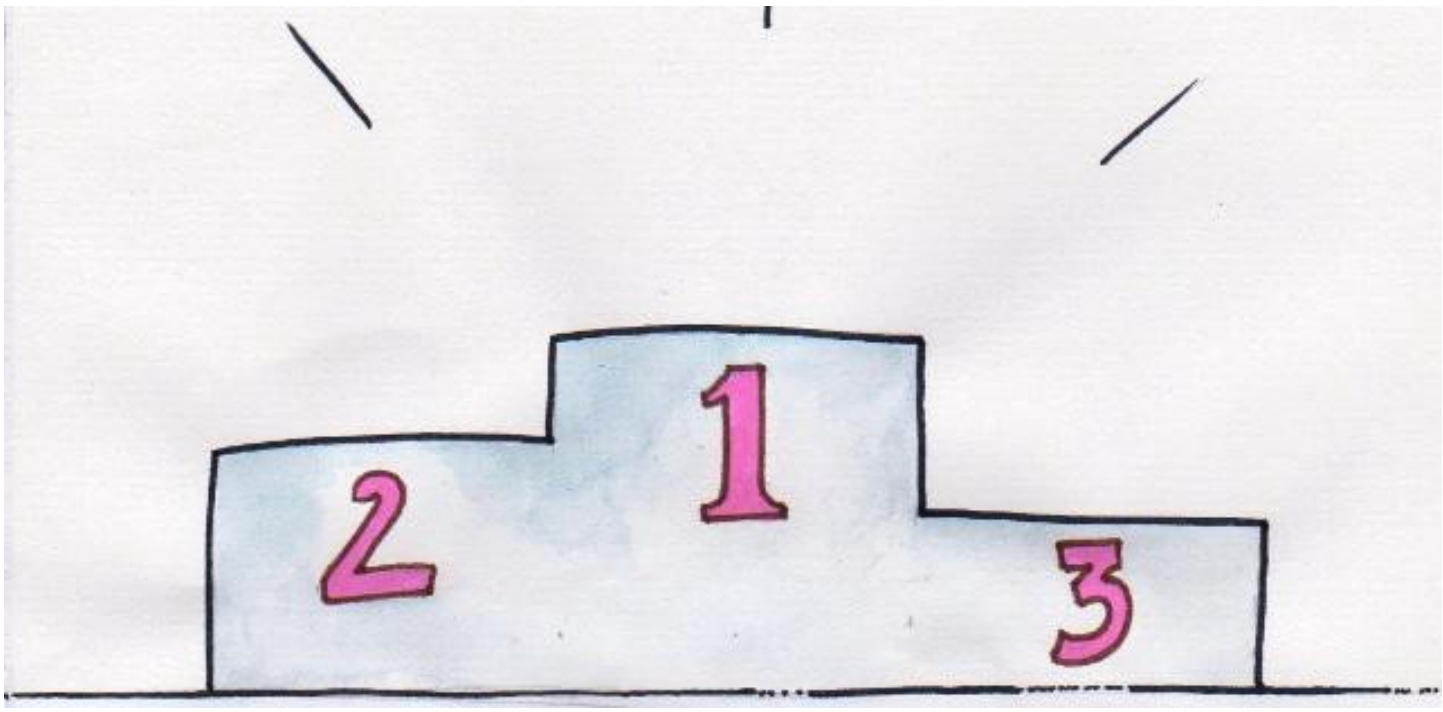

Notre énoncé :
Des enfants s'entraînent à lancer des anneaux pour le maternathlon.
Qui va monter sur le podium ?

Notre réponse :

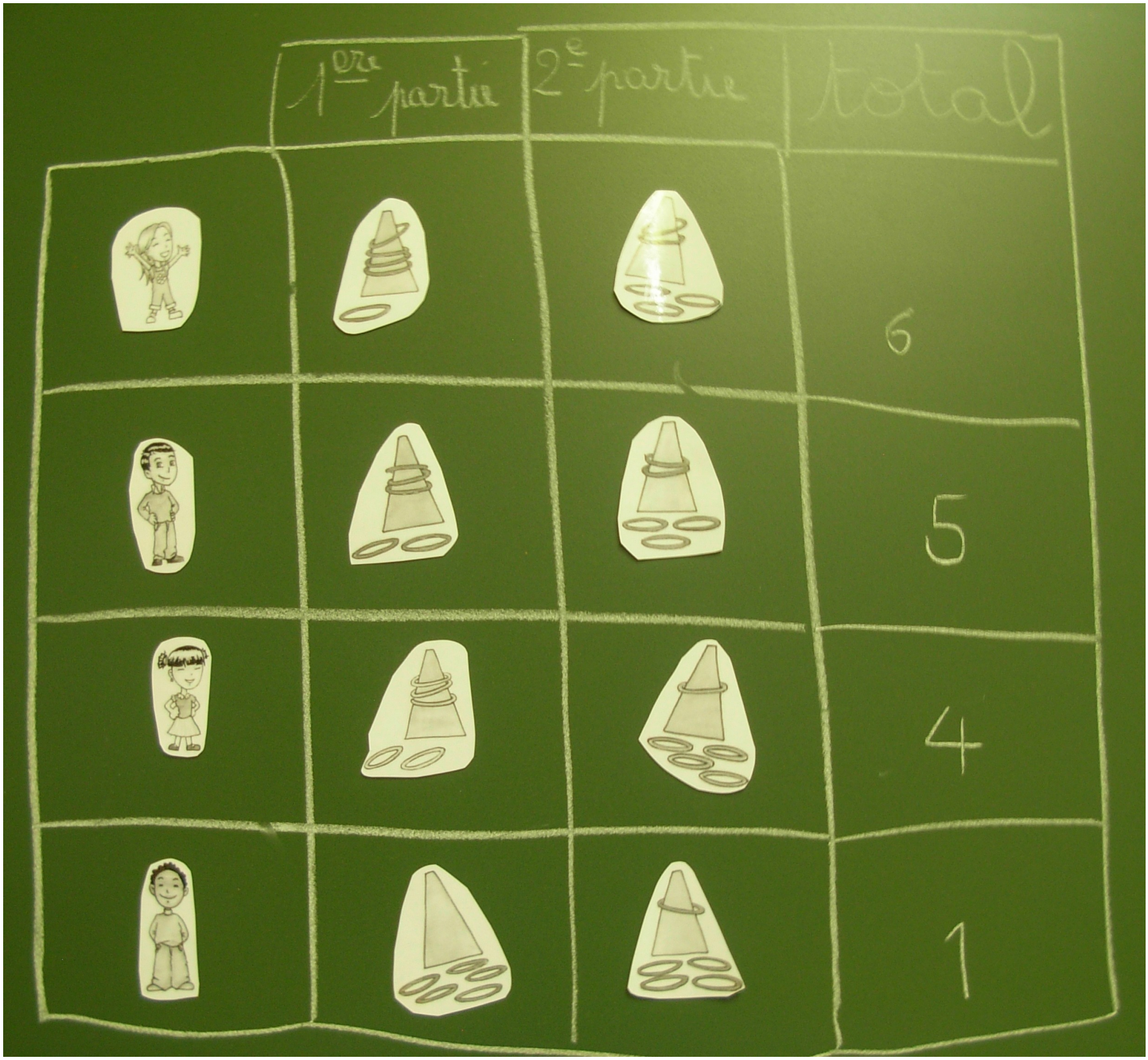

Pour savoir quels sont les enfants qui monteront sur le podium, il faut compter le nombre d'anneaux qui sont autour des plots ; ceux qui sont parterre ne comptent pas.
Il faut aussi voir qu'il n'y a que 4 enfants qui jouent 2 parties.

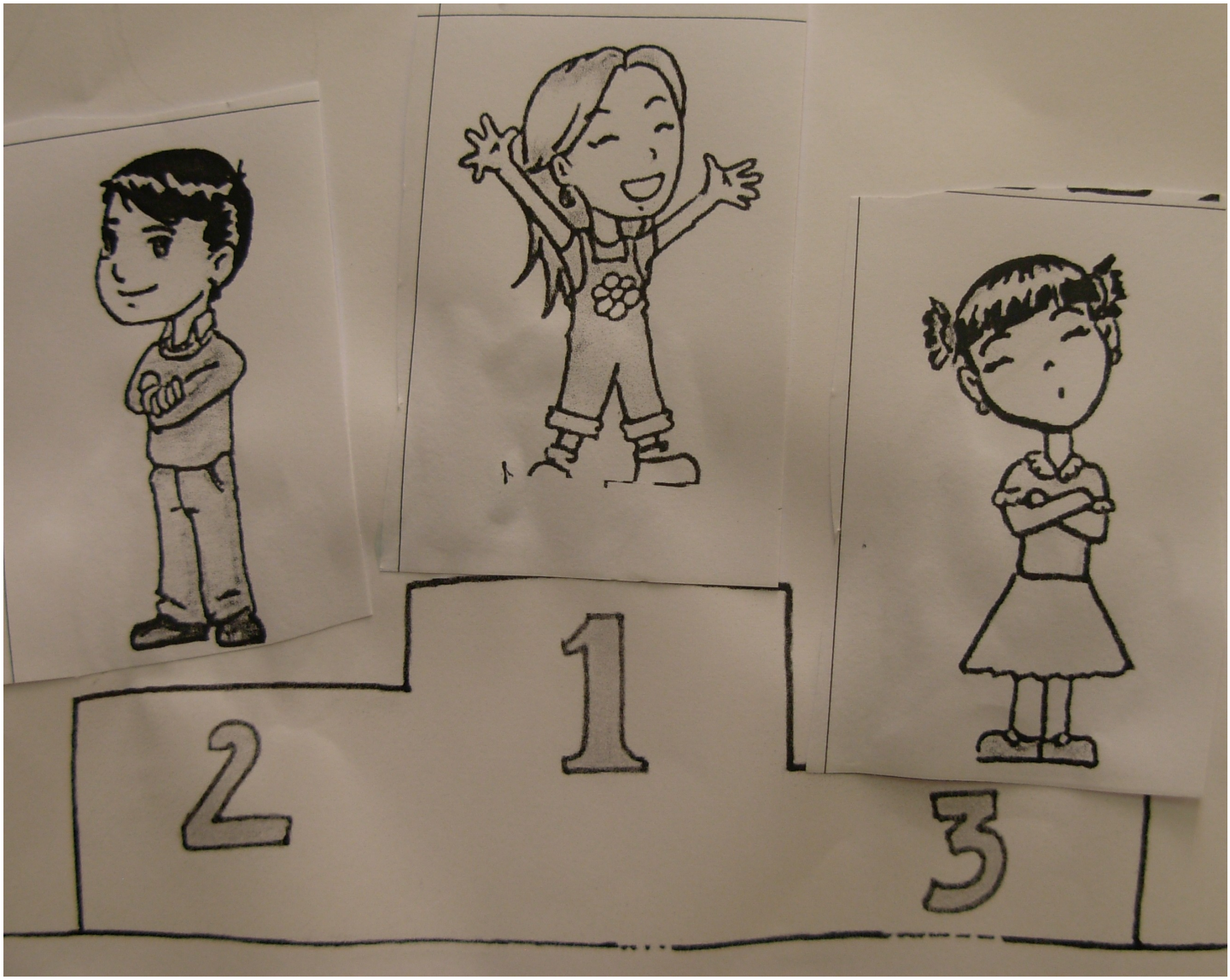

La petite fille blonde à la salopette est sur la 1ère marche parce qu'elle a 6 points sur 10, c'est elle qui a réussi à lancer le plus d'anneaux autour du plot.
Le petit garçon aux cheveux noirs et raides est sur la 2ème marche parce qu'il a 5 points sur 10.
La petite fille aux cheveux noires et raides, habillée avec une jupe et un chemisier, est sur la 3ème marche avec 4 points.

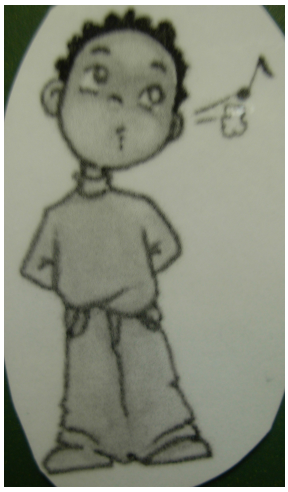

Le petit garçon aux cheveux noirs et frisés est le dernier, c'est lui qui a le moins de points.
Il chante quand même parce qu'il est content d'avoir participé et il s'est amusé !