Défi maths n°5 – CP – Ecole de DALEM

Nous avons commencé par regarder les photos des jardins à la française. Nous avons fait le lien avec les jardins du château de Versailles que nous avons visités lors de notre voyage scolaire au mois de mai.

Nous avons compris qu'il fallait tracer les jardins en « miroir » comme lors du défi langue avec la maison allemande.

Par contre, le tracé a été assez compliqué quand même car beaucoup de triangles, des difficultés dans le positionnement des triangles, dans le sens…

Voici des photos des différentes étapes de nos tracés en photos.

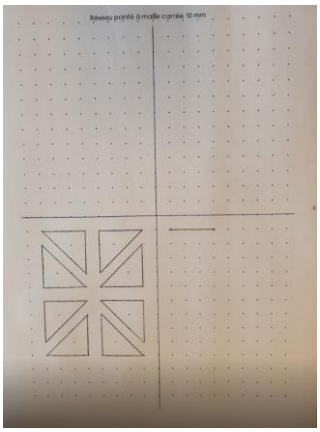

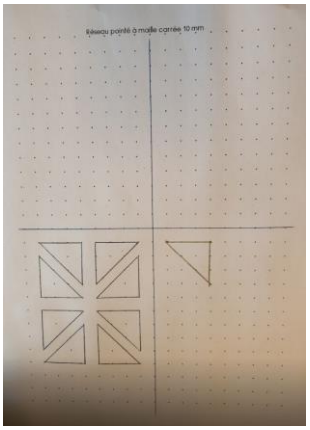

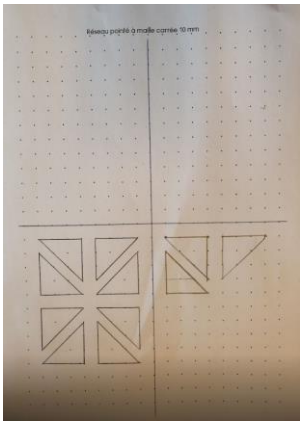

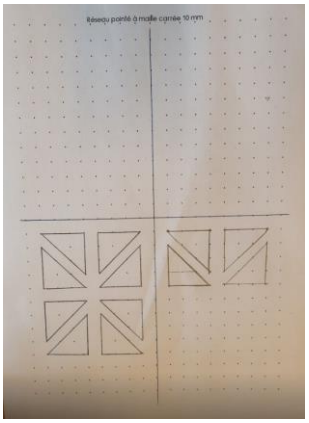

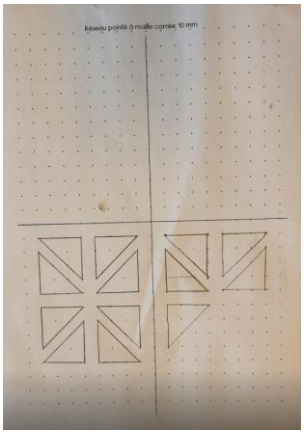

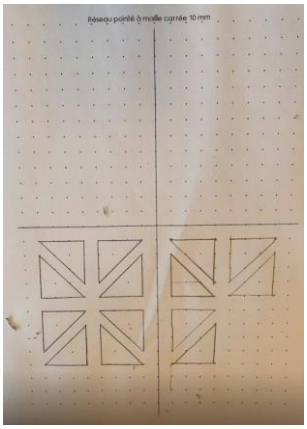

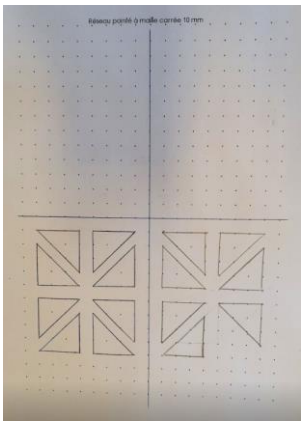

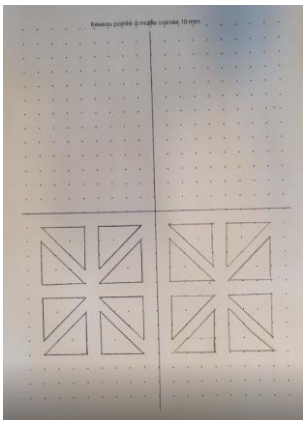

Nous avons commencé par le tracé symétrique en bas à droite :

Voilà la première étape terminée.

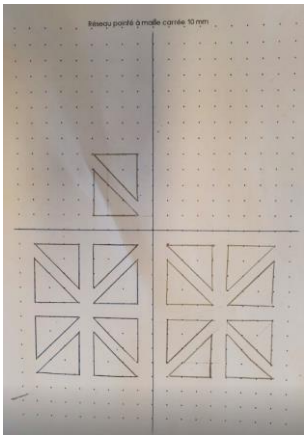

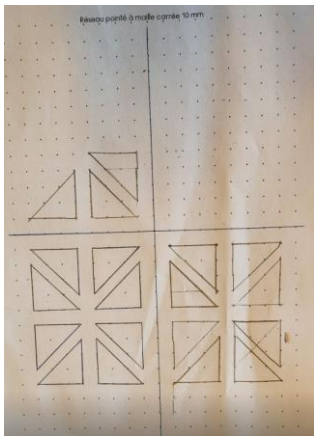

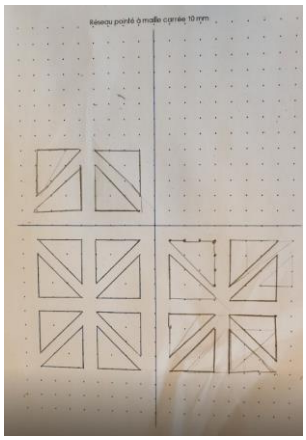

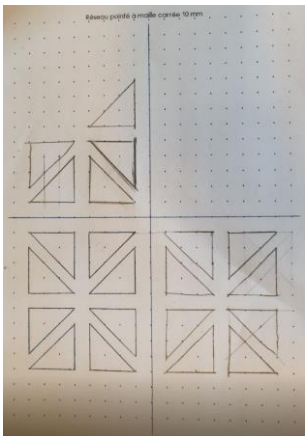

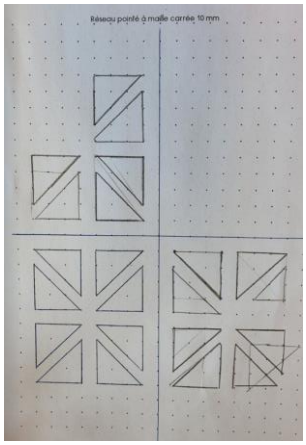

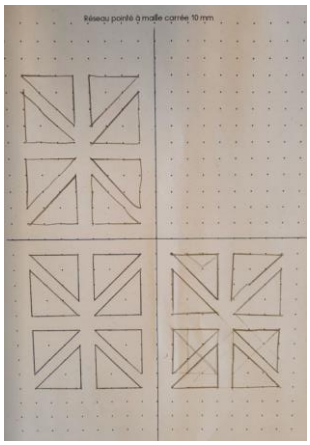

Nous attaquons la seconde étape : le tracé des triangles en haut à gauche :

La seconde étape est terminée. Nous passons à la troisième étape : la partie en haut à droite :

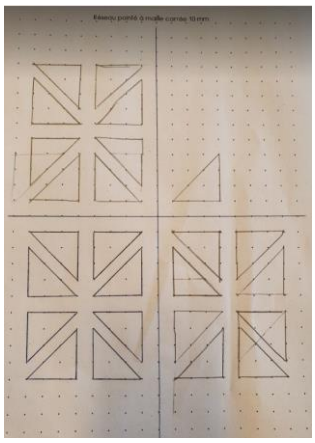

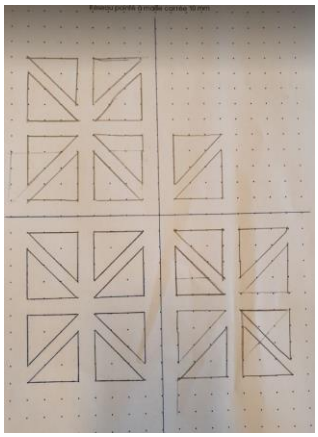

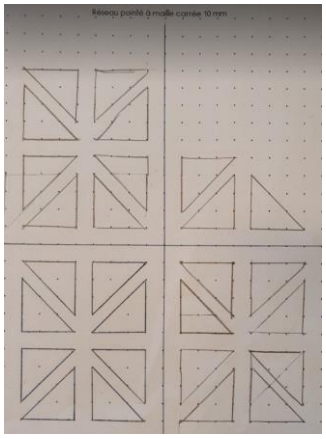

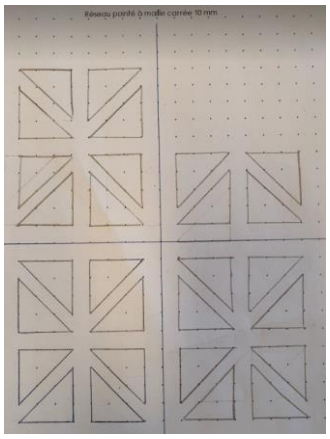

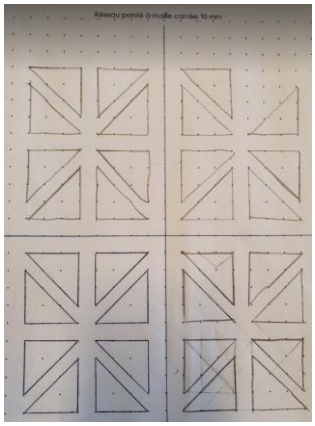

Nous voilà avec nos jardins finis et coloriés :

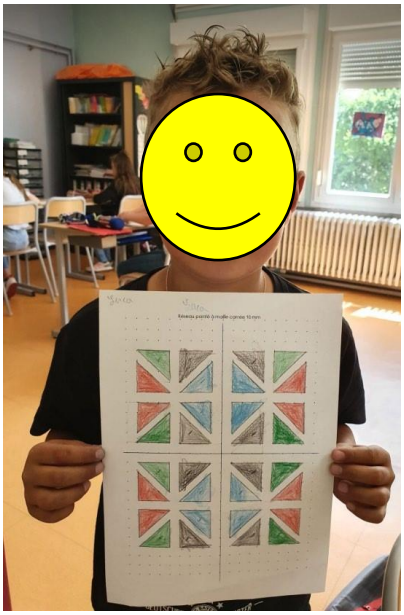

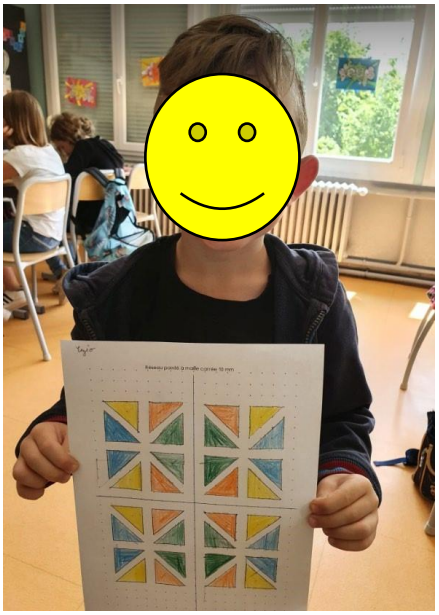

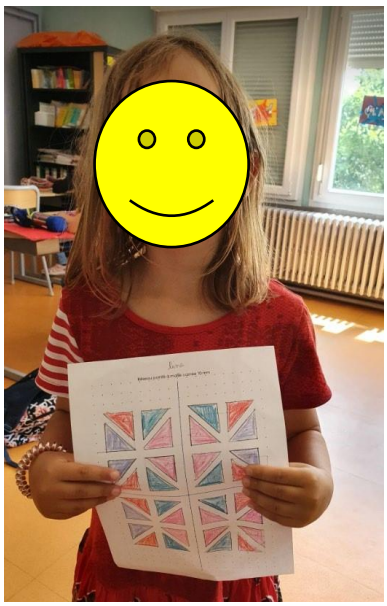

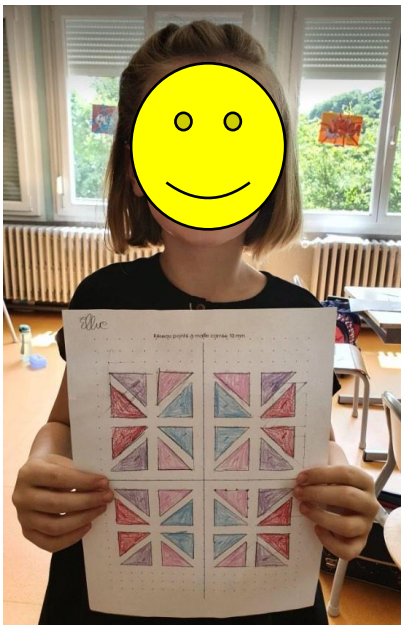

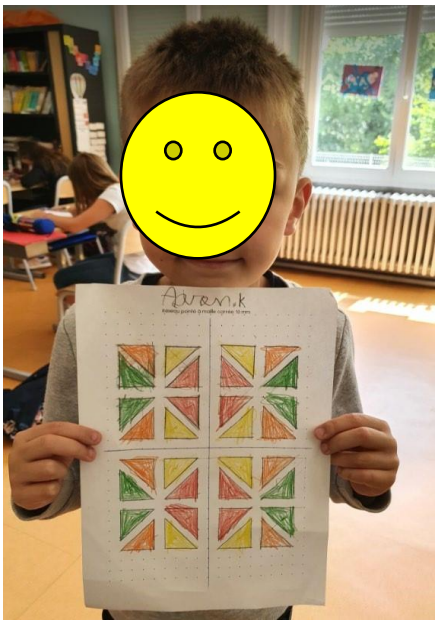

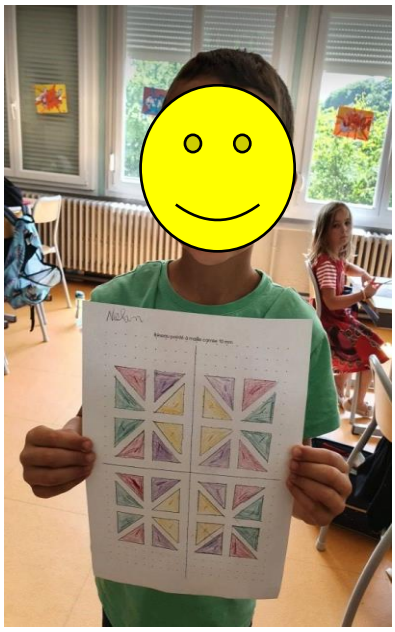

Voici nos défis de jardins à réaliser :

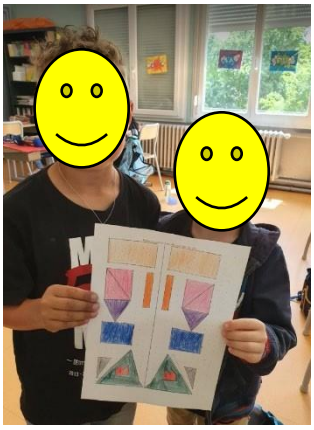

- Le défi de Luca et Ezio :

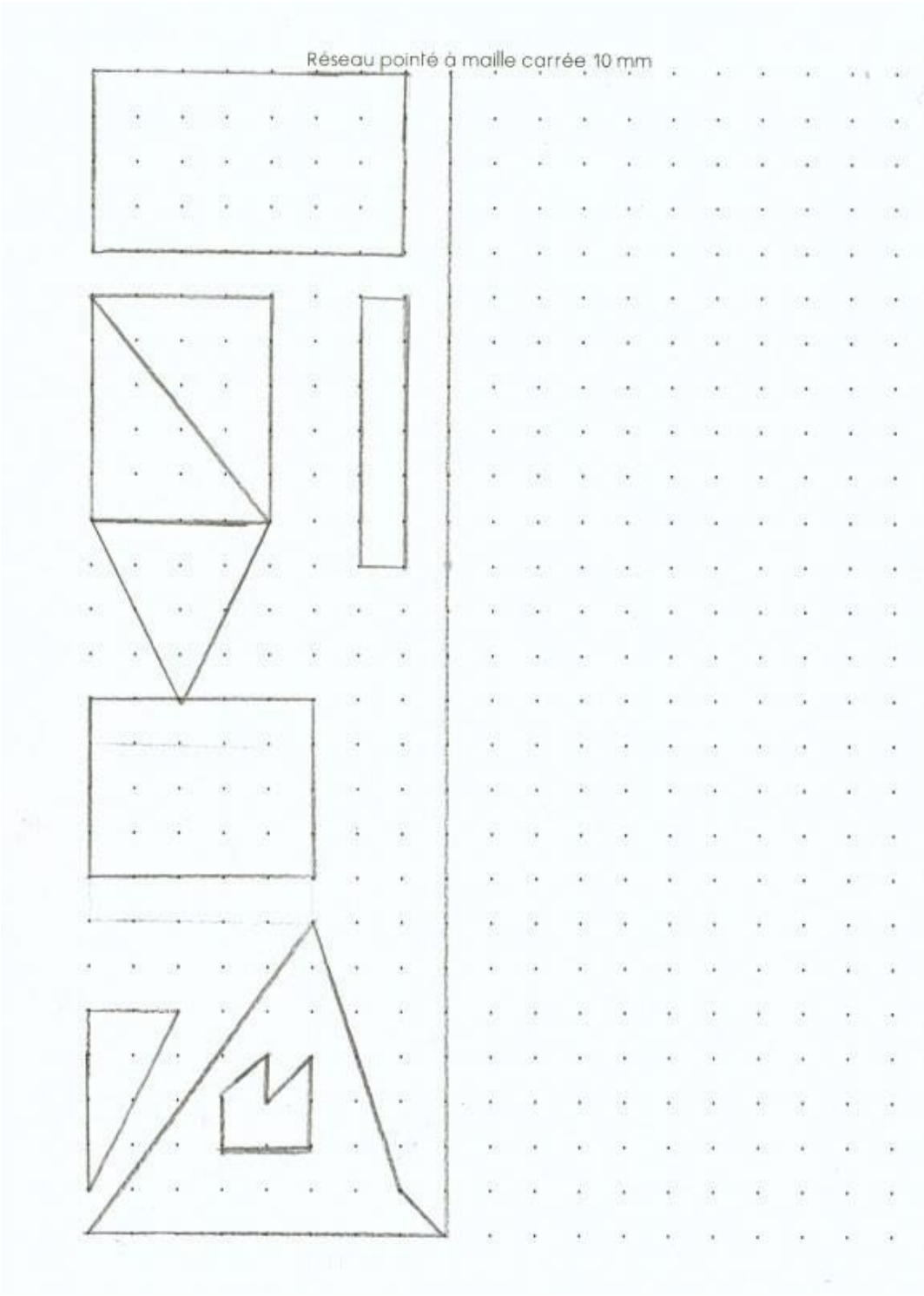

- Le défi de Lina et Ellie :

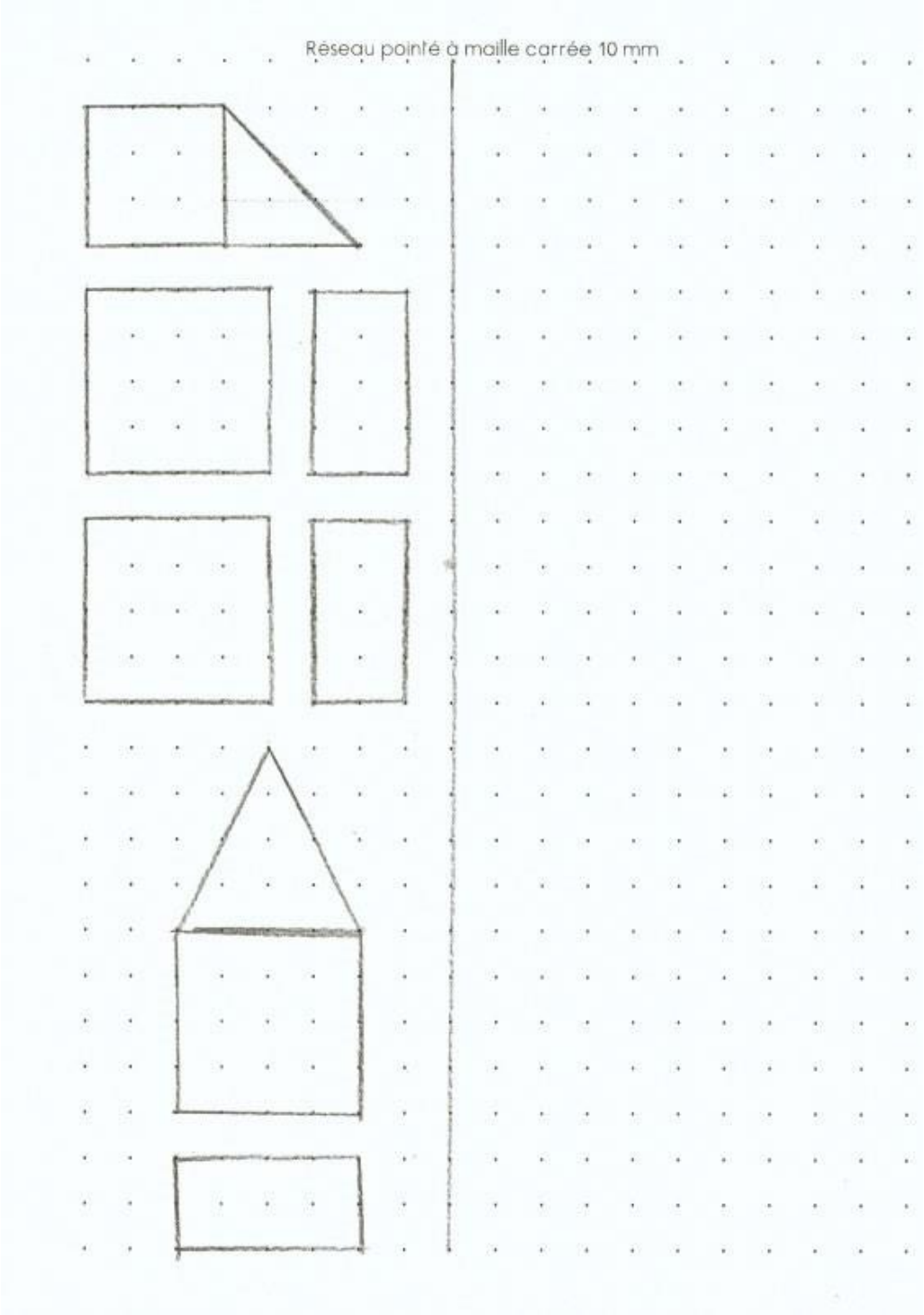

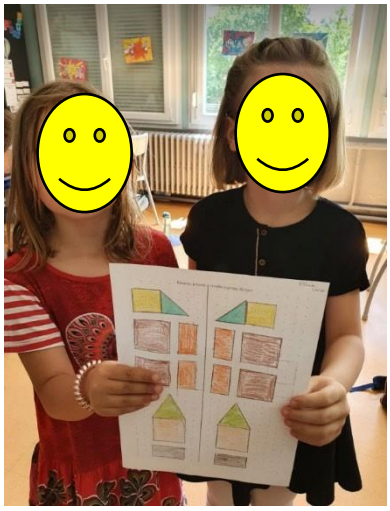

- Le défi de Nolan et Aaron :

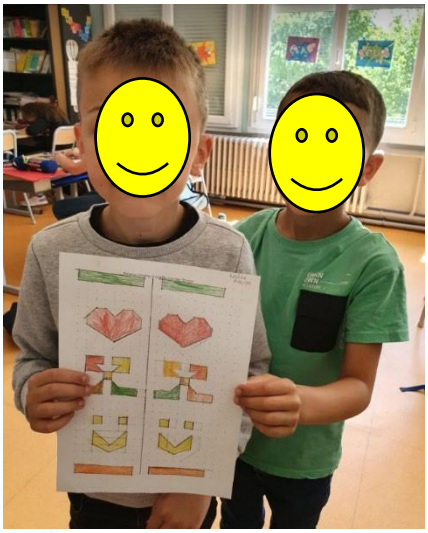

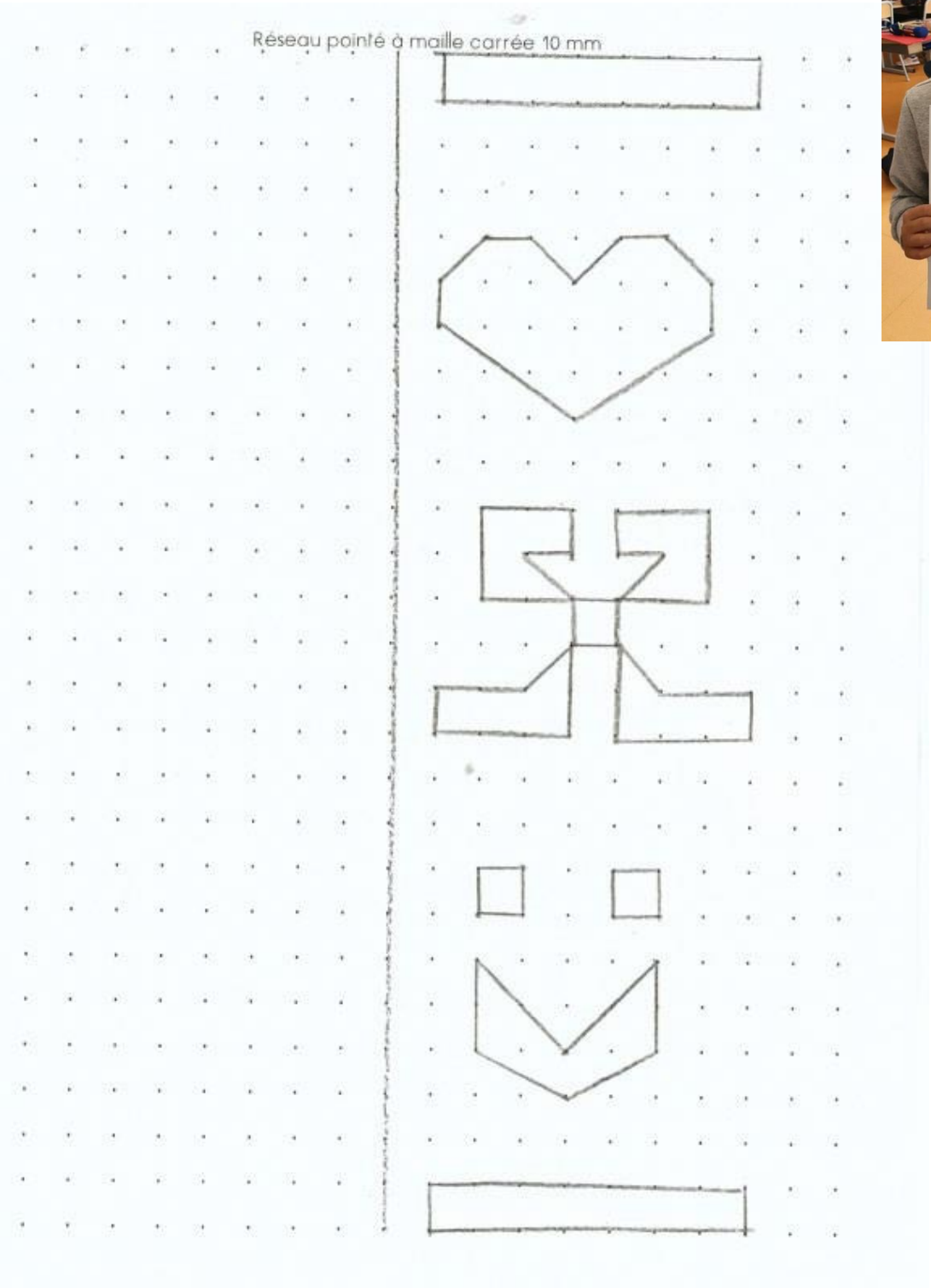