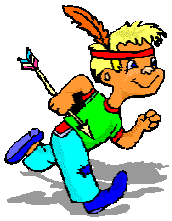

Défi n°1 GS – CP
Range ta chambre !

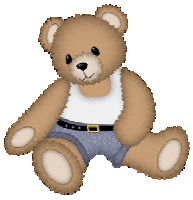

(Défi maths n°1 – Maths Juniors 2008/2009)

Nathan doit ranger tous ses nounours. Il peut les ranger de trois façons différentes :

- dans deux caisses rouges

ou

- dans trois caisses bleues

ou

- dans quatre caisses vertes.

Chaque caisse de la même couleur doit contenir le même nombre de nounours.
Combien a-t-il de nounours ?

Attention : Le nombre que tu dois trouver est un nombre compris entre 0 et 20

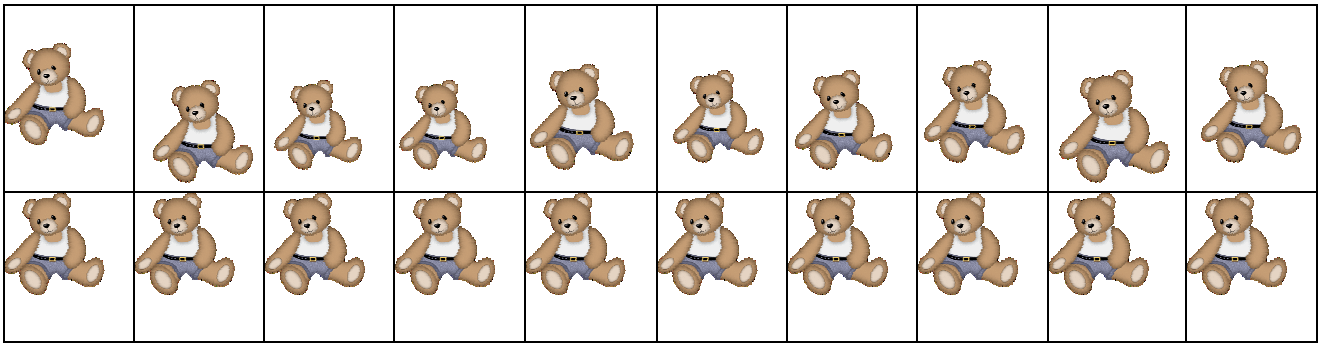

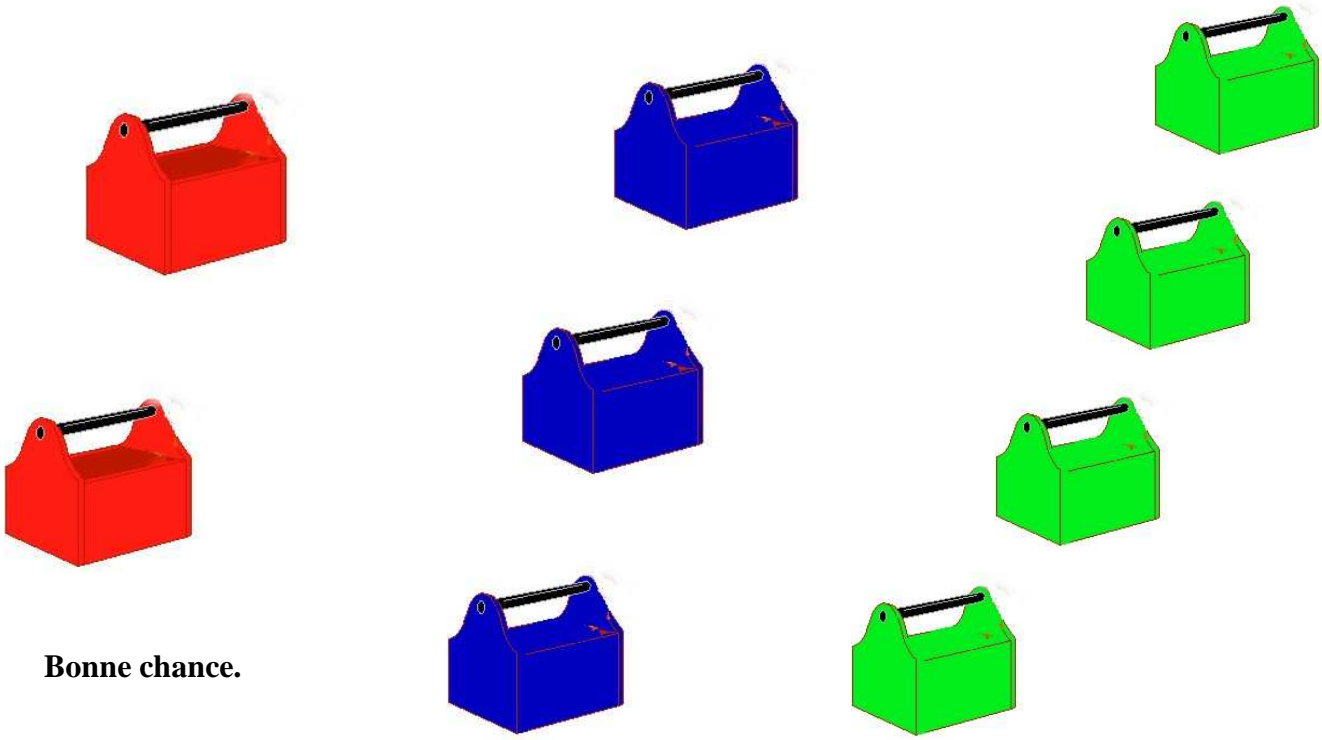

Bonne chance.